چک لیست فصل سوم ریاضی کلاس پنجم

(نسبت،تناسب و درصد)

اهداف:

1- مفهوم نسبت را می داند.
2- تمرین های مربوط به نسبت را به درستی انجام می دهد.
3- نسبت های مساوی را می شناسد.
4- تمرین های مربوط به نسبت های مساوی را به درستی انجام می دهد.
5- مفهوم تناسب را می داند.
6- می تواند جدول تناسب را رسم کند.
7- تمرین های مربوط به تناسب را به درستی انجام می دهد.
8- مفهوم درصد را درک می کند.
9- تمرین های مربوط به درصد را به درستی انجام می دهد.

Scanned by CamScanner

نسبت:

برای مقایسه دو دو مقدار، از مفهوم نسبت استفاده می کنیم.
برای مثال در یک کتابخانه 20 عدد کتاب داریم که 6 تا از آنها کتاب داستان است.
نسبت کتابهای داستان به کل کتابها 6 به 20 می باشد.
همچنین می توانیم این نسبت را به صورت کسری زیر نمایش دهیم.

$$\frac{۶}{۲۰}$$

نسبت ها دارای چند نوع هستند:

الف) نسبت جزء به کل :

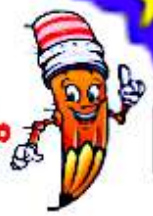

در این خصوص تعداد کل را در مخرج نوشته و تعدادی که مربوط به یک مورد خاصی است را در صورت کسر می نویسیم.

Scanned by CamScanner

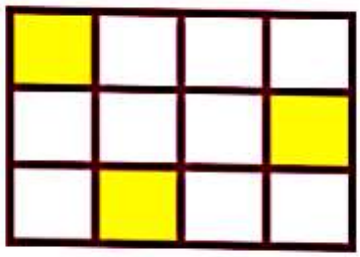

مثال:

در شکل زیر، نسبت قسمت های رنگ شده به کل قسمتها را بنویسید.

جواب:

$$\text{نسبت قسمت رنگی به کل} = \frac{\text{تعداد خانه‌های رنگ شده}}{\text{تعداد کل خانه ها}}$$

$$\text{نسبت قسمت رنگی به کل} = \frac{۳}{۱۲}$$

ب) نسبت جزء به جزء :

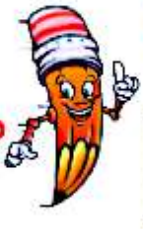

در این حالت، نسبت دو ویژگی خاص را، با نوشتن آنها به ترتیب در صورت و مخرج کسر، مشخص می کنیم.

Scanned by CamScanner

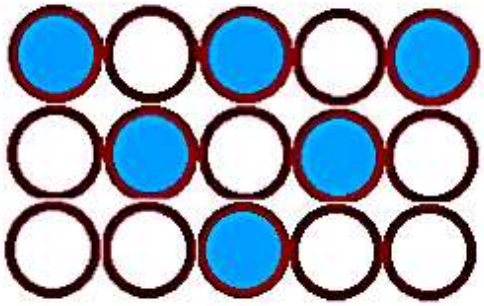

مثال:

در شکل زیر، تعداد خانه های رنگ شده به رنگ نشده را بنویسید.

جواب:

$$\text{نسبت قسمتهای رنگ شده به رنگ نشده} = \frac{\text{تعداد رنگ شده}}{\text{تعداد رنگ نشده}}$$

$$\text{نسبت قسمتهای رنگ شده به رنگ نشده} = \frac{۶}{۱۵}$$

نسبت در مساحت:

نسبت مساحت ها را می توان به 2 صورت زیر تعیین کرد:

Scanned by CamScanner

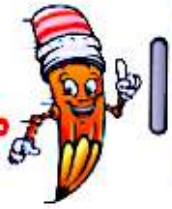

- الف: می توان با تقسیم بندی شکل به واحدهای مساوی، این نسبت ها را تعیین کرد.

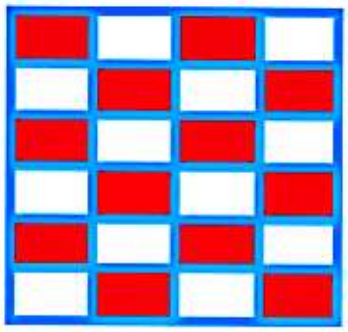

مثال:

مساحت قسمت رنگی به مساحت کل شکل چه قدر است؟

جواب:

$$\frac{\text{تعداد خانه‌های رنگ شده}}{\text{تعداد کل خانه ها}} = \frac{۱۲}{۲۴}$$

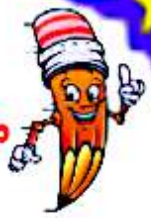

- ب: در شکل هایی که محاسبه مساحت طبق رابطه های مربوطه، به راحتی امکان پذیر است، با داشتن اندازه های لازم و بدون تقسیم بندی شکل، می توان نسبت مساحت ها را محاسبه کرد و بعد نسبت ها را نوشت.

Scanned by CamScanner

مثال:

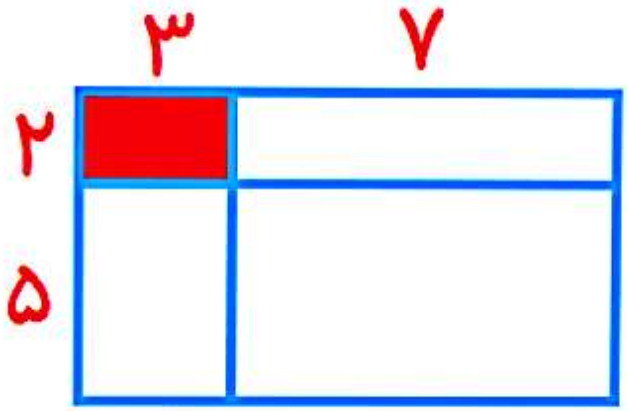

در شکل زیر مساحت قسمت رنگی به مساجت کل را بنویسید.

جواب:

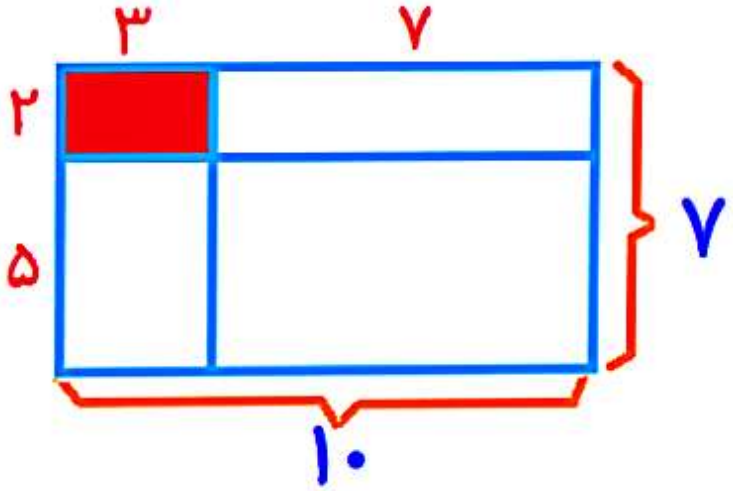

برای مساحت مستطیل بزرگ، باید طول عرض مستطیل بزرگ را در نظر داشته باشیم.

مساحت قسمت رنگی = ۲×۳ = ۶

مساحت کل = ۷×۱۰ = ۷۰

Scanned by CamScanner

$$\frac{\text{مساحت قسمت رنگی}}{\text{مساحت کل}} = \frac{۶}{۷۰}$$

مقایسه نسبت ها:

برای مقایسه عملکرد دو نفر یا دو چیز از نسبت ها استفاده می کنیم.

- مثال: مقایسه سرعت دو خودرو در اصل مقایسه نسبت میزان حرکت در واحد زمان آن دو خودرو می باشد.

- مثال: مقایسه پیشرفت کار دو نقاش، مقایسه نسبت میزان رنگ کاری در مدت زمان معین آنها می باشد.

نکته:

نسبت را با خط کسری نشان می دهیم، پس تمام خواص یک کسر را دارا بوده و می توان مانند کسرها آن را ساده کرد.

پس در مقایسه نسبت ها، جهت سهولت در کار، می توانیم ابتدا آنها را ساده کنیم و بعد ساده شده با هم مقایسه کنیم.

Scanned by CamScanner

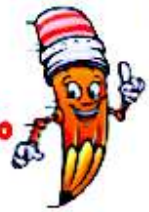

مثال:

علی 540 متر مربع زمین را در 6 روز چمن کاری می کند و رضا 400 متر مربع زمین را در در 5 روز چمن کاری می کند. نسبت زمین چمن کاری شده به روز را برای هر دو نفر حساب کنید و عملکرد آنها را با هم مقایسه کنید.

جواب:

$$\text{علکرد علی} = \frac{\text{زمین چمن کاری شده}}{\text{مدت روز چمن کاری}} = \frac{۵۴۰}{۶}$$

$$\text{علکرد رضا} = \frac{\text{زمین چمن کاری شده}}{\text{مدت روز چمن کاری}} = \frac{۴۰۰}{۵}$$

$$\frac{\cancel{۵۴}^{۹}\cancel{۰}}{\cancel{۶}_{۱}} \boxed{>} \frac{\cancel{۴}^{۸}\cancel{۰}}{\cancel{۵}_{۱}}$$

Scanned by CamScanner

نسبت های مساوی:

همان طور که پیش از این گفته شد، نسبت ها، تمامی خواص کسرها را دارند.
مثلا می توانی هر دو جز نسبت را بر عددی یکسان ضرب یا تقسیم کنیم . در این صورت نسبت جدیدی که با این ضرب یا تقسیم به دست می آید با نسبت اولیه برابر است.

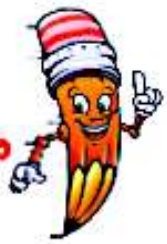

مثال:

برای نسبت زیر، 3 نسبت دیگر بنویسید.

$$\frac{۵}{۱۲}$$

جواب:

Scanned by CamScanner

جواب:

$$\frac{۵}{۱۲} \xrightarrow{\times ۲} \frac{۱۰}{۲۴} \xrightarrow{\times ۳} \frac{۱۵}{۳۶} \xrightarrow{\times ۴} \frac{۲۰}{۴۸}$$

$$\frac{۵}{۱۲} \xrightarrow{\times ۲} \frac{۱۰}{۲۴} \xrightarrow{\times ۳} \frac{۱۵}{۳۶} \xrightarrow{\times ۴} \frac{۲۰}{۴۸}$$

نکته:

حالا این سوال پیشر می آید که "نسبت" با "کسر" چه تفاوتی دارد؟

1- کسر واحد اندازه گیري دارد. ولي نسبت واحد ندارد و عددي مطلق است.
مثلا می گوییم نسبت وزن چیزی به دیگری نسبت 2به 5 است و واحدی ذکر نمی کنیم .

2- کسر تقسیم کردن است ولي تناسب مقایسه بین دو چیز است.
مثلا می گوییم نسبت وزن علی به برادرش مثل نسبت 3 به 5 است.

3- کسر هر دو (صورت و مخرج) از یک جنس هستند ولي در نسبت خیر.

Scanned by CamScanner

مثلا می توانیم بگوییم در یک شهر نسبت تعداد ماشین ها به انسانها مثل نسبت 1 به 9 است. در حالی که هر دو از یک جنس نیستند.

4- کسر را نمي توان جابجا کرد (صورت و مخرج) ولي در نسبت جا به جايي وجود دارد. مثلا اگر نسبت سیبها به پرتقالها 2 به 5 است، می توانیم بگوییم نسبت پرتقالها به سیب ها 5 به 2 است.

5- نسبت‌ها را مانند کسرها نمي‌توان جمع، تفریق، ضرب و تقسیم کرد. فقط در دو نسبت مشابه مي‌توان نسبت هاي هر ردیف را با هم جمع کرد.

تناسب:

دو نسبت مساوی، با یکدیگر تناسب تشکیل می دهند.

مانند:

Scanned by CamScanner

مانند:

$$\frac{۱}{۲}=\frac{۴}{۸}$$

معمولا تناسب را با جدول نشان می دهیم.
برای مثال تناسب بالا را در جدول به صورت زیر می توان نشان داد.

۱	۴
۲	۸

نکته:

در حل مسائل مربوط به نسبت ها، می توانیم هم از روش تساوی کسرها و هم از جدول تناسب استفاده کنیم.

مثال:

نقاشی در دو ساعت 7 متر مربع را نقاشی می کند

Scanned by CamScanner

نقاشی در دو ساعت 7 متر مربع را نقاشی می کند و در چهار روز 16 متر مربع را نقاشی می کند.
نسبت تعداد روز به میزان نقاشی شده را در هر دو حالت به دست آورید و بررسی کنید آیا این نسبتها با هم متناسب هستند؟

جواب:

$$\frac{\text{میزان متر مربع نقاشی شده}}{\text{تعداد ساعت کار}} = \frac{۲}{۷} \text{ و } \frac{۴}{۱۶}$$

$$\frac{۴}{۱۶} = \frac{۲}{۸} \text{ و } \frac{۲}{۷}$$

بعد از ساده کردن، نسبت‌ها با هم برابر نمی‌شوند.
لذا تشکیل تناسب نمی‌دهند و با هم متناسب نیستند.

حل مسئله به کمک تناسب:

منظور از حل تناسب اینست که مقدار خواسته شده را در دو نسبت مساوی به دست بیاوریم.

Scanned by CamScanner

باید توجه کرد هر کدام از اجزای تناسب اول در چه عدد ضرب یا بر چه عددی تقسیم شده است تا جزء مقابل آنها در تناسب دوم به دست آمده است.
البته باید دقت کنیم واحدها در دو تناسب یکسان باشد.

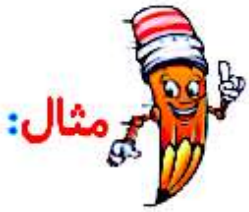

مثال:

اتومبیلی 180 کیلومتر را در 1 ساعت و نیم طی می کند. این اتومبیل در هر ساعت چند کیلومتر طی می کند؟

جواب:

۹۰ دقیقه = ۱ ساعت و نیم

۶۰ دقیقه = ۱ ساعت

$$\frac{\text{زمان(دقیقه)}}{\text{مسافت(کیلومتر)}} = \frac{۹۰}{۱۸۰} = \frac{۶۰}{\square} \Rightarrow \frac{۱}{۲} = \frac{۶۰}{\square}$$

÷۹۰ ÷۹۰ ×۶۰ ×۶۰

Scanned by CamScanner

$\square = ۲ \times ۶۰ = ۱۲۰$

جدول تناسب:

برای حل مسائلی که در آن دو مقدار داده شده باشد، از جدول تناسب استفاده می کنیم.

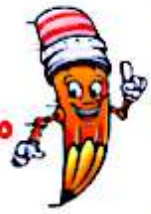

حالا اگر غیر از خود نسبتها، مجموع یا تفاضل نسبت ها هم داده شده باشد، می توانیم یک ردیف به جدول تناسب اضافه کرده و جدول سه طبقه تشکیل دهیم و باز با همان روش تناسب، مقادیر خواسته شده را به دست آوریم.
به بیان دیگر، در حل مسائل نسبت، می توانیم هر ترکیبی از نسبت های داده شده را به عنوان ردیفی در جدول تناسب اضافه کنیم.

مثال:

مجموع دو عدد که نسبت آنها 2 به 5 است برابر 28 می باشد. این دو عدد را بیابید.

Scanned by CamScanner

عدد کوچکتر	۲	۸
عدد بزرگتر	۵	۲۰
مجموع دو عدد	۷	۲۸

۲×۴=۸

۵×۴=۲۰

×۴

۲+۵=۷

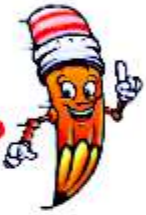

مثال:

نسبت سن علی به رضا مثل 2 به 5 است. اگر اختلاف سن آنها 9 سال باشد، سن هر کدام چقدر است؟

جواب:

سن علی	۲	۶
سن رضا	۵	۱۵
تفاضل سن آنها	۳	۹

۲×۳=۶

۵×۳=۱۵

×۳

۵-۲=۳

Scanned by CamScanner

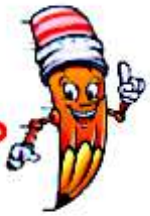

در مسائلی که اختلاف یا مجموع دو مقدار داده شده است، ولی در نهایت فقط یکی از مقدارها خواسته می شود، نیازی نیست جدول 3 طبقه درست کنیم و با دست کردن یک جدول 2 طبقه، تنها مقادیر مجموع یا تفاضل و مقدار خواسته شده را در جدول قرار می دهیم.

مثال:

نسبت سن علی به سن حسین مثل 8 به 11است. اگر اختلاف سن آنها 6 سال باشد، سن حسین چقدر است؟

جواب:

فقط سن حسین را خواسته است. لذا جدول 2 طبقه می سازیم و نیازی به ساخت جدول 3 طبقه نیست.

سن حسین	۱۱	۵۵
تفاضل سن آنها	۱۱−۸=۳	۹

۱۱×۳=۵۵
سن حسین

۱۱−۸=۳

×۳

Scanned by CamScanner

نکته:

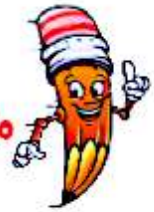

در برخی موارد، نسبت دو مقدار داده می شود و مقدار مجموع یا تفاضل آنها خواسته می شود. در این موارد نیز باید از جدول دو طبقه استفاده کنیم و یک طبقه را به مجموع یا تفاضل نسبت ها اختصاص دهیم.

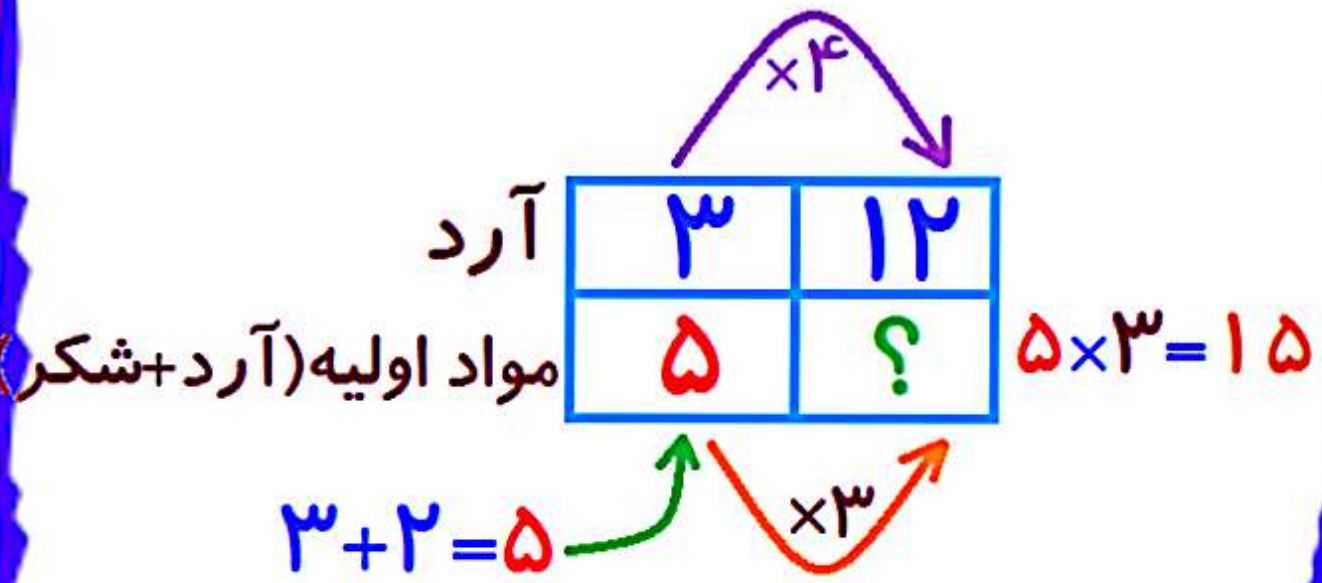

مثال:

برای تهیه مواد اولیه شیرینی، به ازای هر 3 پیمانه آرد، 2 پیمانه شکر نیاز داریم. با 12 پیمانه آرد، در کل چند پیمانه مواد اولیه شیرینی تشکیل می شود؟

جواب:

Scanned by CamScanner

درصد:

مفهوم درصد:

از نظر معنا و مفهوم، درصد به معنای کسری از عدد 100 می باشد. یعنی کسری که مخرج آن صد می باشد.

وقتی می خواهیم کسری را که مخرج آن 100 نیست به صورت کسری از صد نشان دهیم، می بایست کسر مساوی با آن را طوری بنویسیم که مخرج 100 داشته باشد.

مثال:

وقتی می گوییم 2 درصد جمعیت یک شهر دانش آموز کلاس پنجم هستند، یعنی از هر 100 نفر که در این شهر زندگی می کنند، 2 نفر در کلاس پنجم درس می خوانند.

Scanned by CamScanner

میزان 25 درصد تخفیف، یعنی از هر 100 تومان 25 تومان گرفته نمی شود و فقط 75 تومان گرفته می شود.

نکته:

هر نسبتی که مخرج آن 100 باشد را می توان به صورت درصد بیان کرد.
نماد درصد به صورت "%" می باشد.

محاسبه‌ی درصد:

می توانیم برخی از نسبت ها را می توان به صورت درصد بنویسیم.
روش کار به این صورت است که کسری با مخرج 100 را مساوی نسبت مورد نظر قرار داده و بعد صورت آن را با روش حل تناسب، به دست می آوریم. به این ترتیب کسری داریم که از نظر مقدار با نسبت ما مساوی است و مخرج آن صد می باشد.

Scanned by CamScanner

نکته:

به طور کلی، برای این که یک نسبت را به صورت درصد بنویسیم، باید در صورت و مخرج آن نسبت، عدد را ضرب کنیم که مخرجش 100 شود.

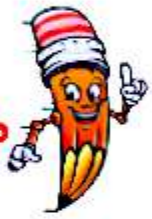

مثال:

در یک مدرسه تعداد دانش آموزان کلاس پنجم به کل دانش آموزان 2 به 5 است. اگر این مدرسه 100 نفر دانش آموز داشته باشد، تعداد دانش اموزان کلاس پنجم چند نفر است؟ آن را به صورت درصد بیان کنید.

جواب:

کلاس پنجم	۲	
کل دانش آموزان	۵	۱۰۰

×۲۰

۲×۲۰=۴۰

از هر ۱۰۰ نفر ۴۰ نفر کلاس پنجم هستند.

Scanned by CamScanner

یعنی ۴۰٪ دانش آموزان کلاس پنجم هستند.

نکته:

گاهی اوقات برای اینکه بتوانیم کسر مساوی با مخرج صد را برای کسر موجود بنویسیم، می بایست ابتدا کسر موجود را ساده کنیم و بعد صورت و مخرج آن را در عددی ضرب کنیم که مخرجش 100 شود.

مثال:

یک راننده اتوبوس 6 ساعت از شبانه روز را رانندگی می کند. او چند درصد از شبانه روز را مشغول رانندگی است؟

جواب:

هر شبانه روز ۲۴ ساعت می باشد

$$\frac{\text{ساعت رانندگی}}{\text{کل شبانه روز}} = \frac{۶}{۲۴} = \frac{\square}{۱۰۰} \Rightarrow \frac{۱}{۴} = \frac{\square}{۱۰۰}$$

÷۶ ×۲۵

÷۶ ×۲۵

Scanned by CamScanner

$\square = ۱ \times ۲۵ = ۲۵$

نکته:

برای محاسبه میزان درصد قسمت رنگ شده شکل داده شده، می بایست ابتدا نسبت مساحت قسمت رنگی به کل شکل را بنویسیم و بعد با مساوی قرار دادن آن با کسری که مخرج صد دارد، به صورت درصد تبدیل کنیم.

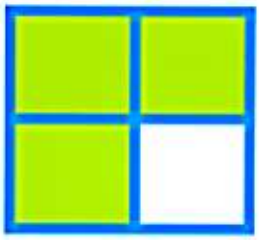

مثال:

چند درصد شکل زیر رنگ شده است؟

جواب:

$$\frac{\text{قسمت رنگی}}{\text{کل شکل}} = \frac{۳}{۴} \xrightarrow{\times ۲۵} \frac{\square}{۱۰۰} \Rightarrow \square = ۳ \times ۲۵ = ۷۵$$

Scanned by CamScanner

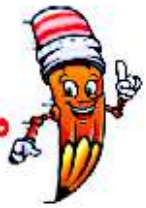

گاهی درصدی از چیزی داده می شود و بعد مقدار را می خواهند. در این صورت باید ابتدا درصد داده شده را به صورت کسری که دارای مخرج 100 می باشد بنویسیم و بعد مقدار را به دست آوریم.

مثال:

علی 3000 تومان پول دارد. او 20% از پولش را به برادرش می دهد. حالا او چند تومان پول دارد؟

جواب:

$$\text{۱۲٪ یعنی } \frac{۱۲}{۱۰۰}$$

$$\frac{\text{پول داده شده به برادر}}{\text{کل پول}} = \frac{۱۲}{۱۰۰} = \frac{\square}{۳۰۰۰} \Rightarrow \square = ۱۲ \times ۳۰ = ۳۶۰$$

$\times ۳۰$ $\times ۳۰$

۳۶۰ تومان از کل پول(۳۰۰۰ تومان)داده شده است

$$۳۰۰۰ - ۳۶۰ = ۲۶۴۰$$

۲۶۴۰ تومان از پول باقی مانده است

Scanned by CamScanner

نکته:

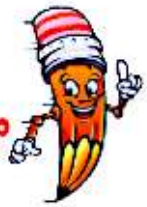

در مسائل مربوط به "تخفیف" مثل بقیه سوالات ، می توان با نوشتن نسبت های متناسب مقادیر مورد نظر را به دست آورد.
نکته مهم این که مقدار تخفیف، مبلغی است که پرداخت نمی شود.

مثال:

قیمت یک کتاب 2500 تومان می باشد. آن را با 20% تخفیف خریده ایم. بدون اینکه مبلغ تخفیف را حساب کنید، حساب کنید چقدر باید بپردازیم؟

جواب:

وقتی ۲۰٪ تخفیف گرفته ایم، یعنی ۸۰٪ باید پرداخت شود

$$\frac{\text{پول پرداختی}}{\text{کل پول}} = \frac{۸۰}{۱۰۰} = \frac{\square}{۳۰۰۰} \Rightarrow \square = ۸۰ \times ۳۰ = ۲۴۰۰۰$$

×۳۰ ×۳۰

۲۴۰۰۰ تومان باید پرداخت شود

Scanned by CamScanner

اپلیکیشن درسی همیار

برنامه رایگان درسی همیار

از Google Play دریافت کنید

دریافت از بازار

دریافت از مایکت

همیشه رایگان

برنامه همیار کاملا رایگان میباشد

تمام پایه ها

جواب کتاب ، تدریس و نمونه سوال